20.

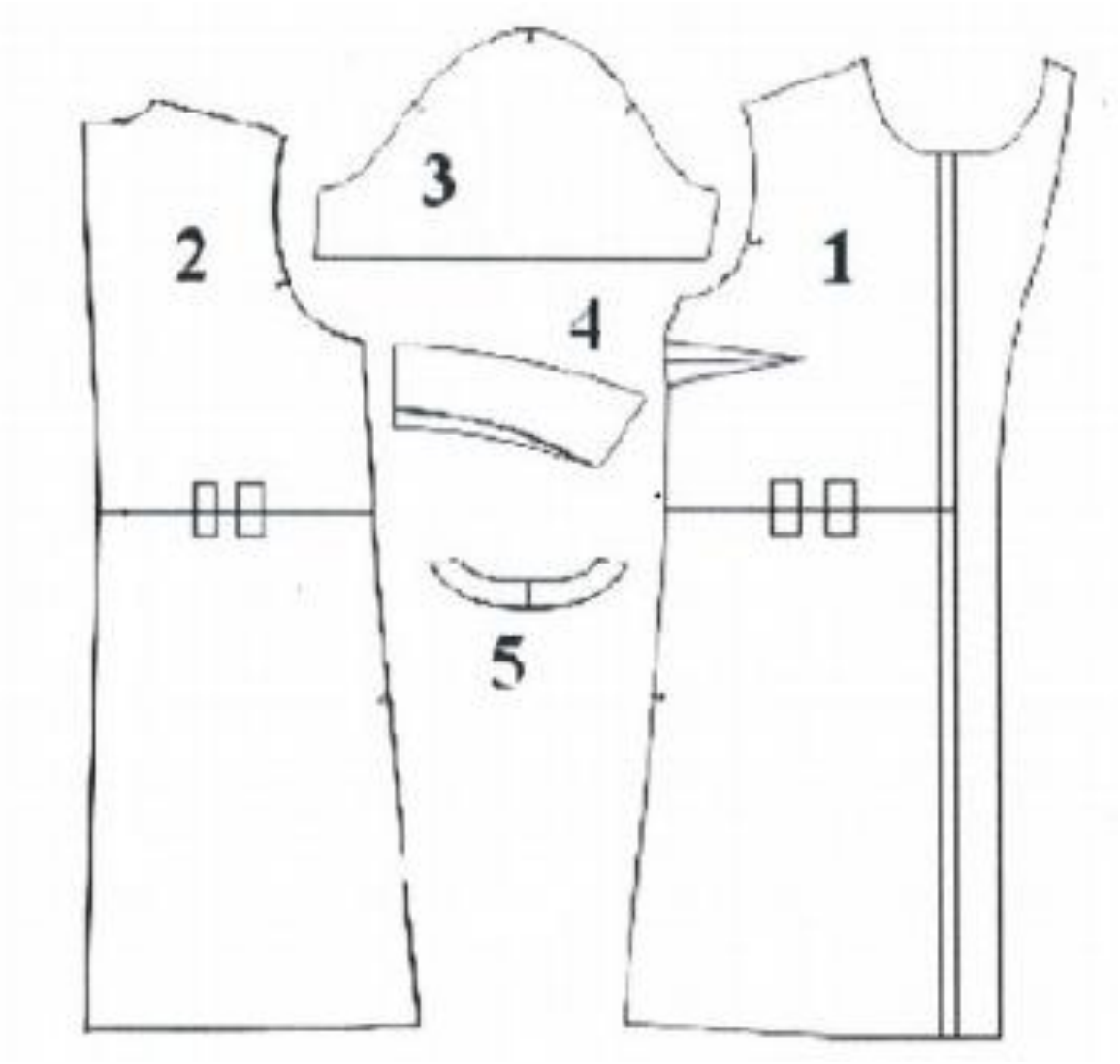

Творческое задание (11 баллов).
Вам предложены детали кроя платья.

а) Стрелками укажите направление нити основы (1 балл).
б) Назовите детали кроя платья, укажите их количество (2 балла).
в) Выполните эскиз изделия согласно деталям кроя (вид спереди и вид сзади) (3 балла).
г) Рассчитайте расход ткани, если длина платья – 90см, длина рукава – 23см, ширина ткани – 1.5м (3 балла).
д) Предложите вариант декоративной отделки платья (1 балл).
е) Предложите ткани (или волокнистый состав) для этой модели платья (1 балл).

Ответ:

а)

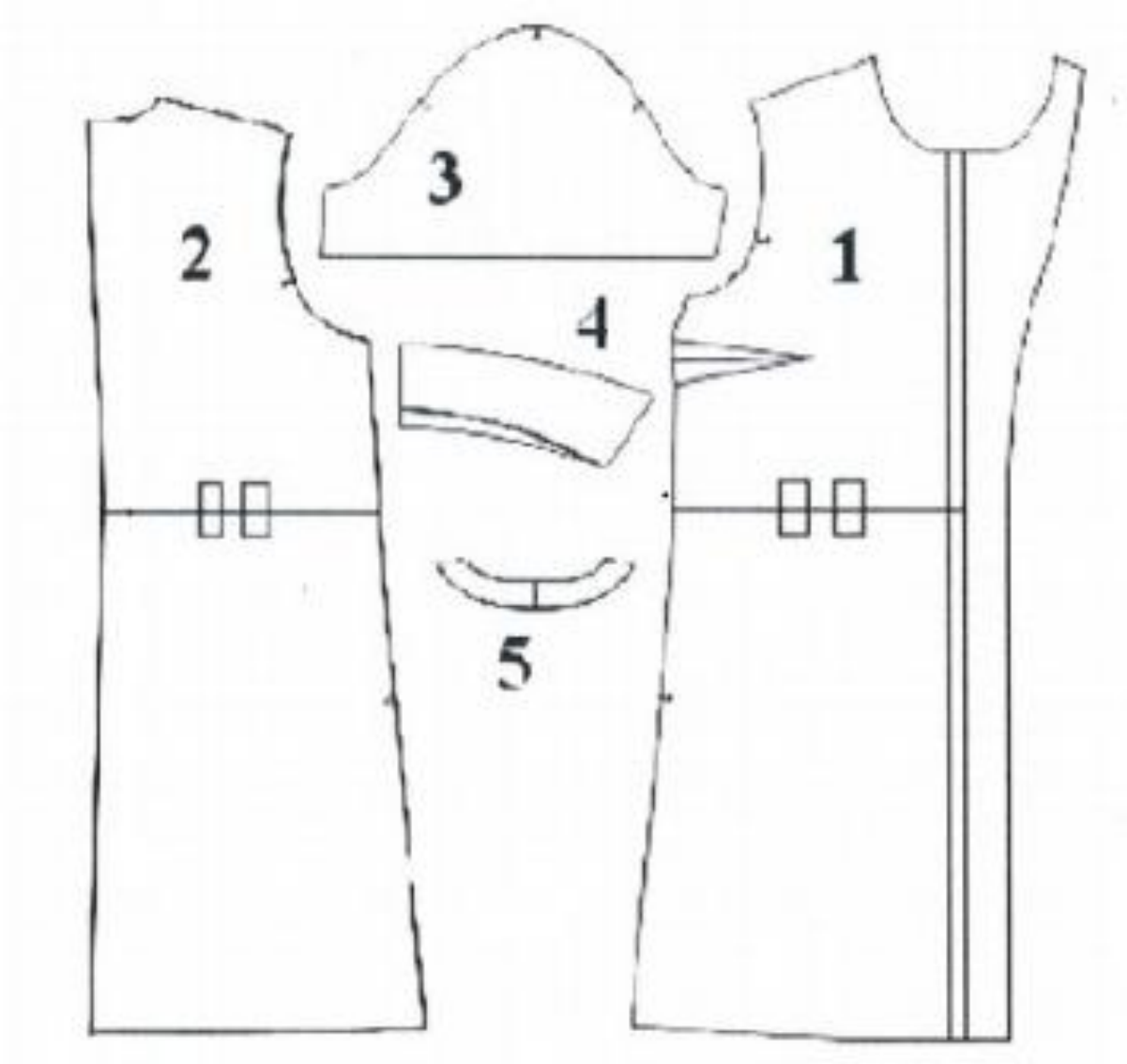

Стрелками укажите направление нити основы

б) Детали кроя платья:

_____
_____
_____
_____
_____
_____
_____
_____
_____
_____

в)

Эскиз (виды спереди и сзади)

г) Расход ткани платья: _____
_____
_____
_____
_____
_____

д) Варианты декоративной отделки платья:
_____
_____
_____
_____

е) Ткани (или волокнистый состав) для этой модели платья:
_____
_____
_____
_____
_____
_____